FICHA
24

Problemas

Nombre _____ Fecha _____

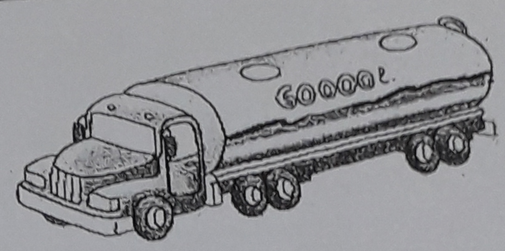

Un camión cisterna reparte agua, en partes iguales, a 5 pueblos. ¿Cuántos litros de agua reparte en cada pueblo?

1. Comprende.

Pregunta: _____

_____

Datos: _____

_____

2. Piensa qué hay que hacer.

- ☐ una suma.
- ☐ una división.
- ☐ una división y una suma.

3. Calcula.

Solución: _____

Alejandro ha comprado en la frutería 4 sacos de naranjas de 3 kg cada uno y 2 kg de melocotones. ¿Cuántos kilos de fruta ha comprado?

1. Comprende.

Pregunta: _____

_____

Datos: _____

_____

2. Piensa qué hay que hacer.

- ☐ una suma.
- ☐ una multiplicación y una suma.
- ☐ una multiplicación y una resta.

3. Calcula.

Solución: _____

Material fotocopiable © 2012 Santillana Educación, S. L.