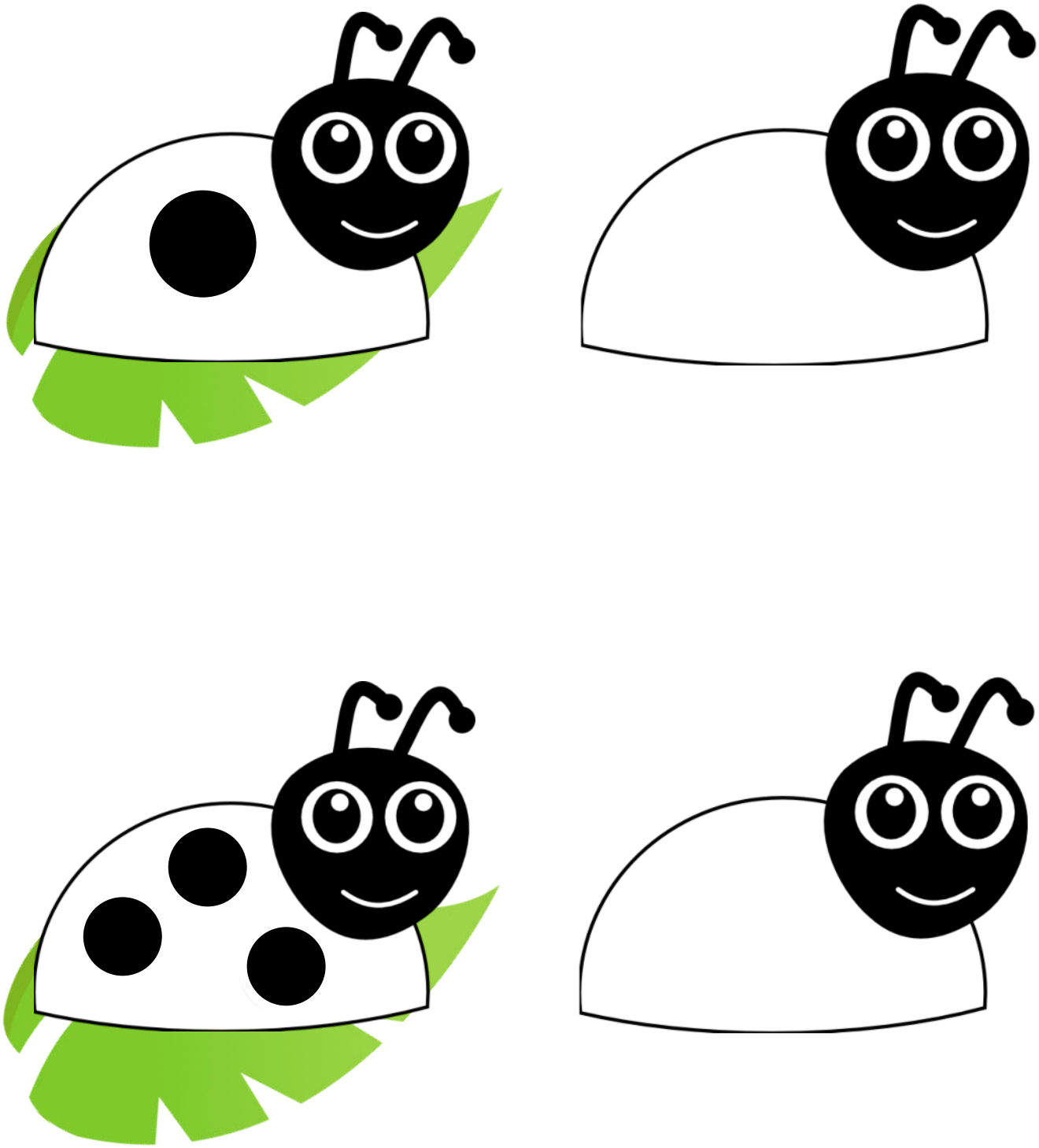

Pon el mismo número de manchitas en la mariquita de la derecha.

¿Cuántas manchitas tiene la mariquita?

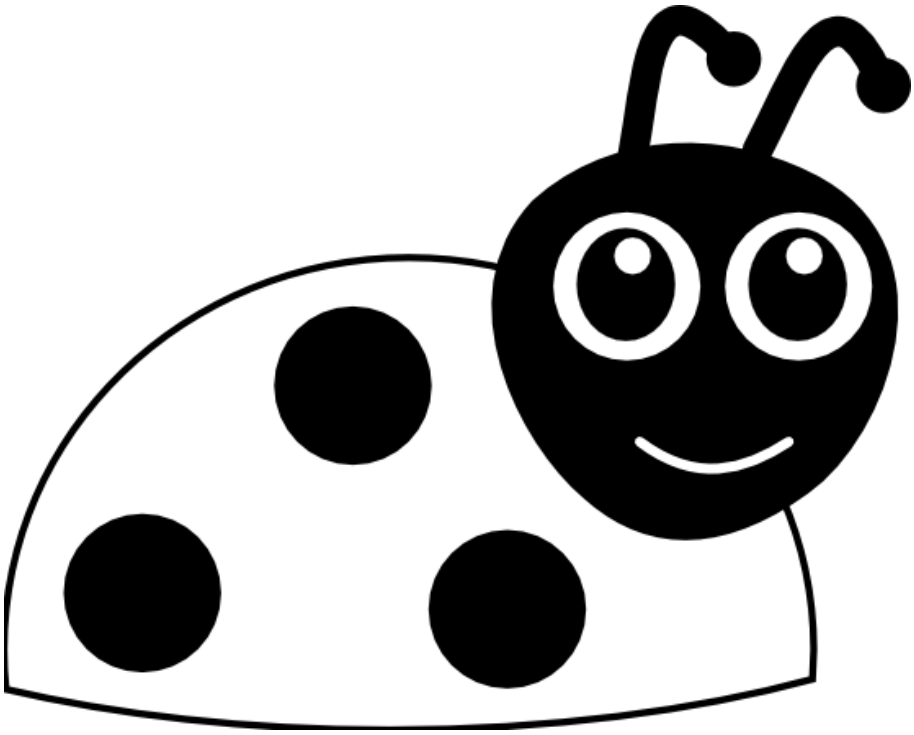